Class 1 & 2 – Intellectual Development
Quiz Abhyaas (31 July 2021 – 6 August 2021)

Student Name: _____; School Code: _____; Class: _____

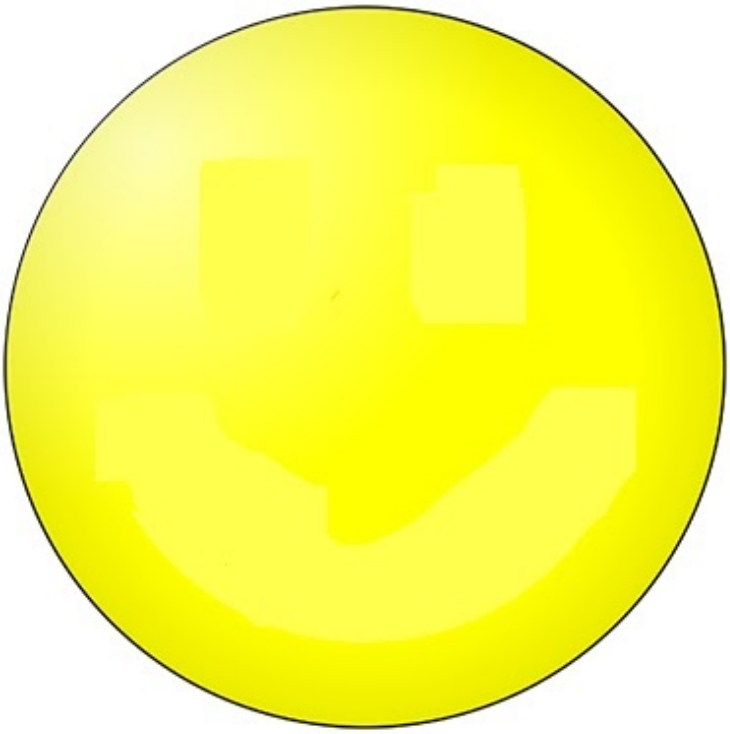

दी गई आकृति को पहचानिए।

1. वृत्त
2. वर्ग
3. त्रिभुज
4. आयत

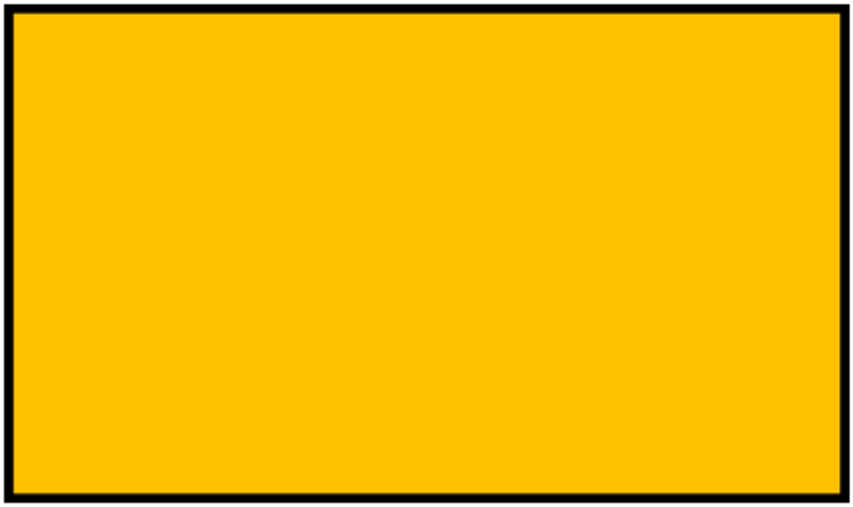

चित्र में दी गई आकृति का नाम बताइए।

1. वृत्त
2. वर्ग
3. त्रिभुज
4. आयत

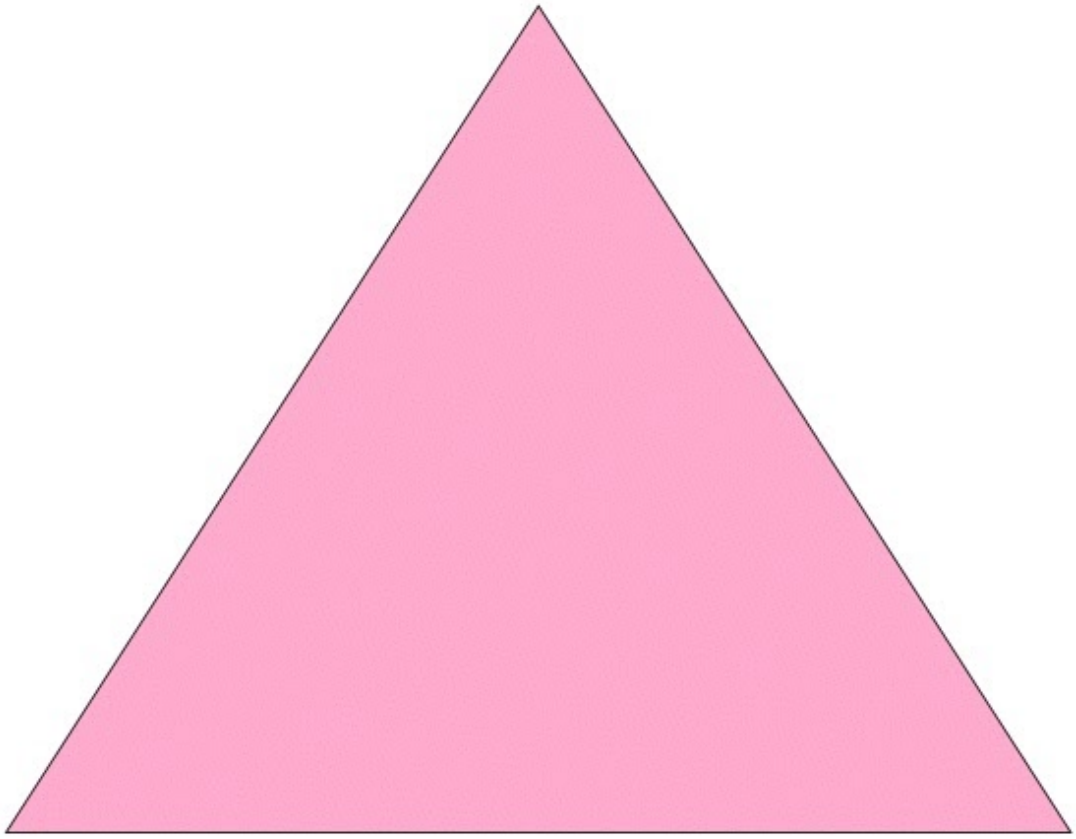

चित्र में दी गई आकृति का नाम बताइए।

1. त्रिभुज
2. वर्ग
3. आयत
4. वृत्त

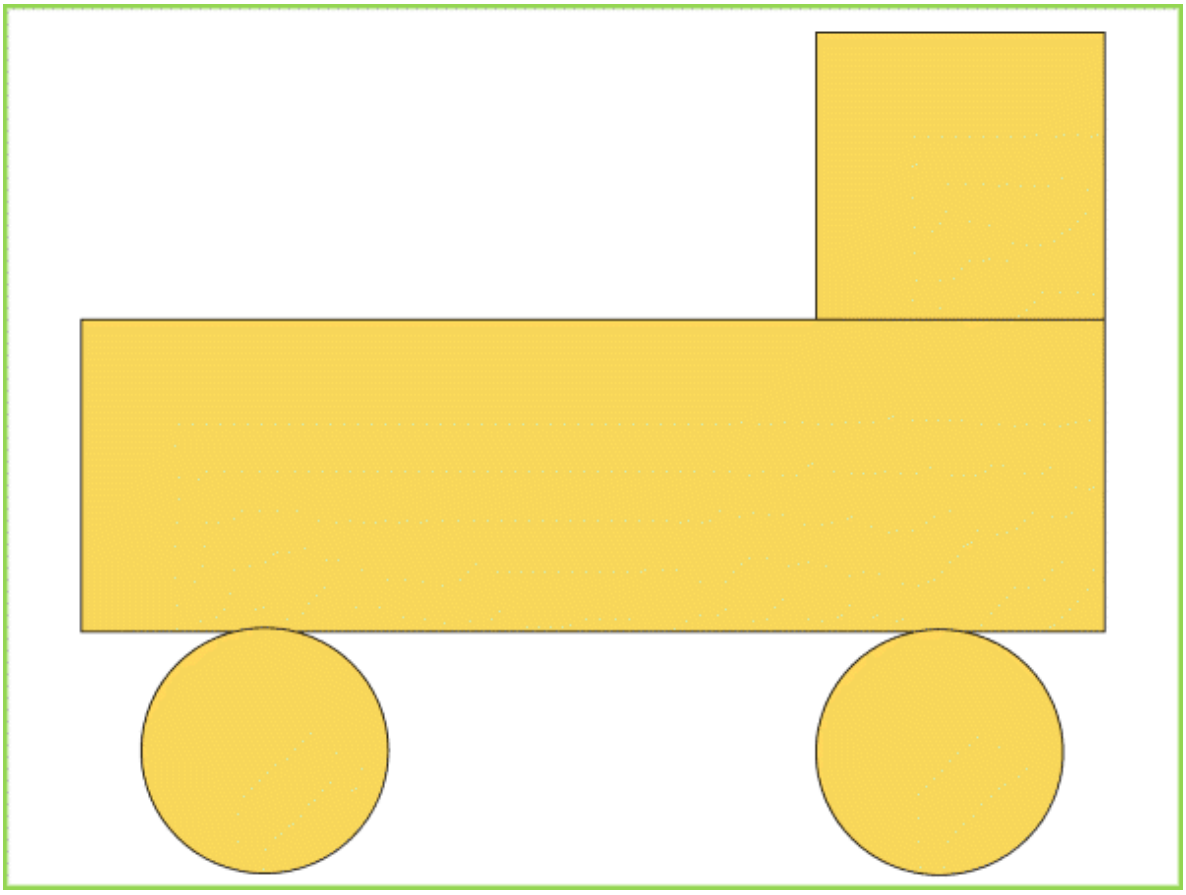

चित्र में दी गई सभी आकृतियों को पहचानिए।

1. वर्ग, आयत और त्रिभुज
2. वर्ग और वृत्त
3. वृत्त, त्रिभुज और आयत
4. वर्ग, आयत और वृत्त

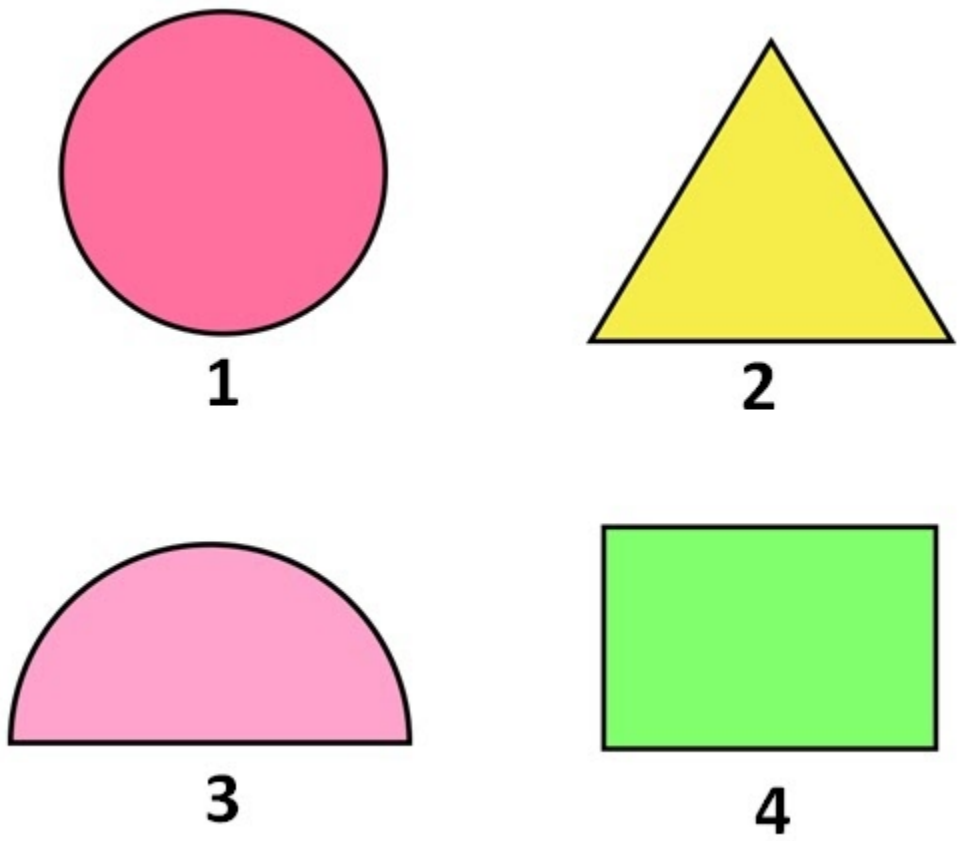

दी गई आकृतियों में से कौन सी आकृति एक आयत है?

1. 1
2. 2
3. 3
4. 4

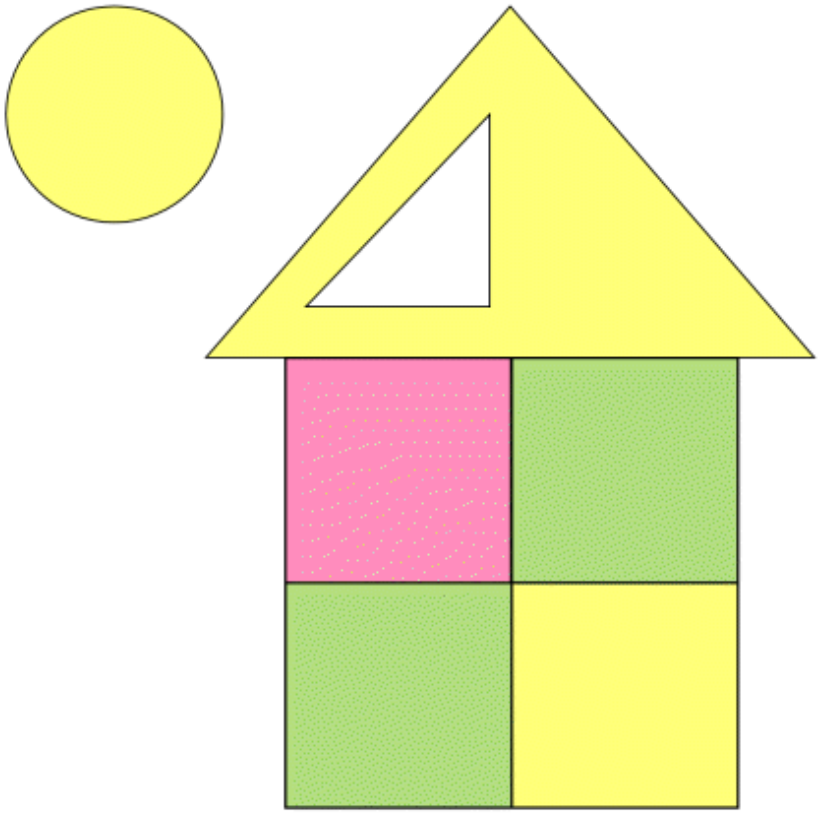

दिए गए चित्र में कितने वर्ग हैं?

1. 1
2. 2
3. 4
4. 5

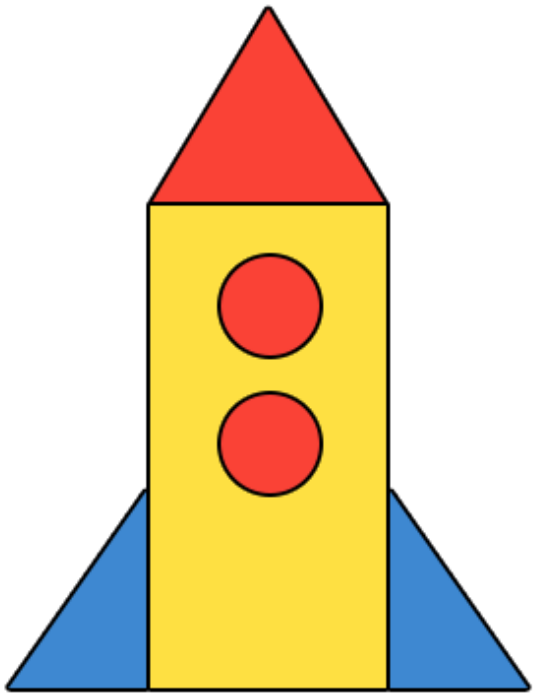

दिए गए चित्र में त्रिभुज और वृत्त की कुल संख्या ___ है।

1. 1
2. 2
3. 3
4. 5

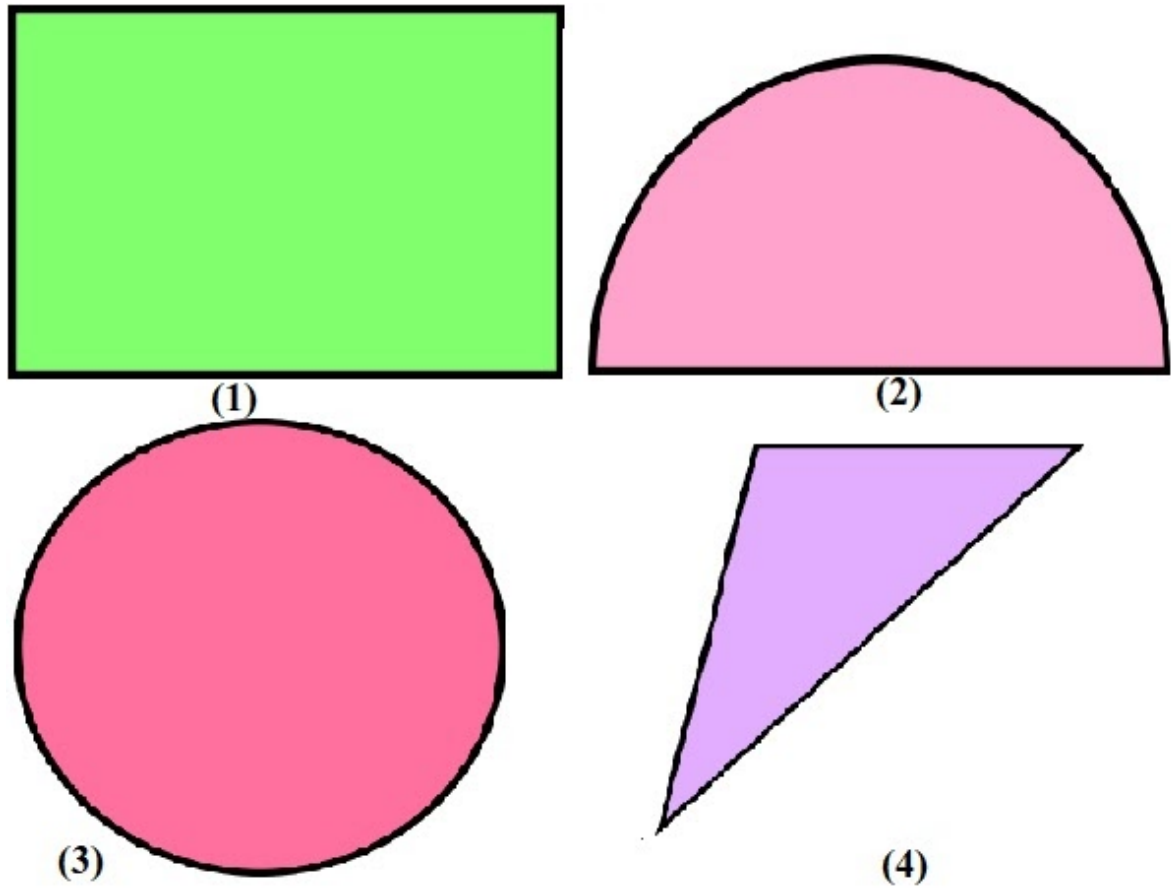

दी गई आकृतियों में से कौन-सी आकृति एक वृत्त है?

1. 1
2. 2
3. 3
4. 4